Halbe Stunden

Der große Zeiger zeigt die Minuten an. Er ist der Minutenzeiger.
Wenn der große Zeiger von der 12 bis zur 6 gekommen ist, hat er eine halbe Stunde zurückgelegt.

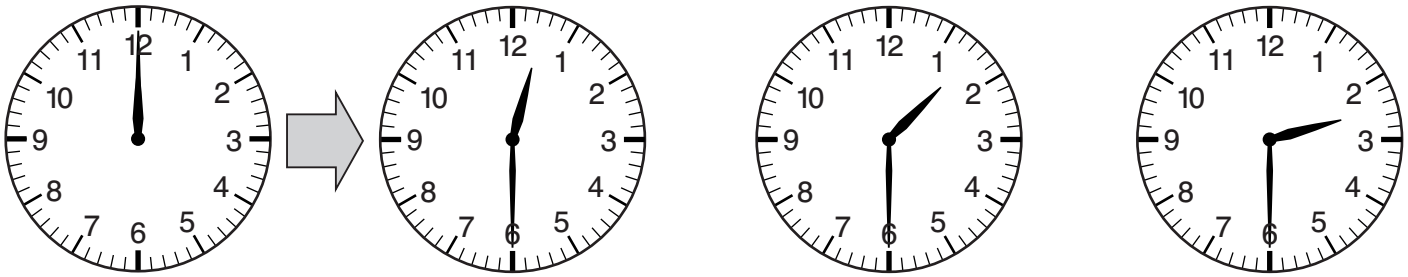

Dann ist es:

halb eins | halb zwei | halb drei

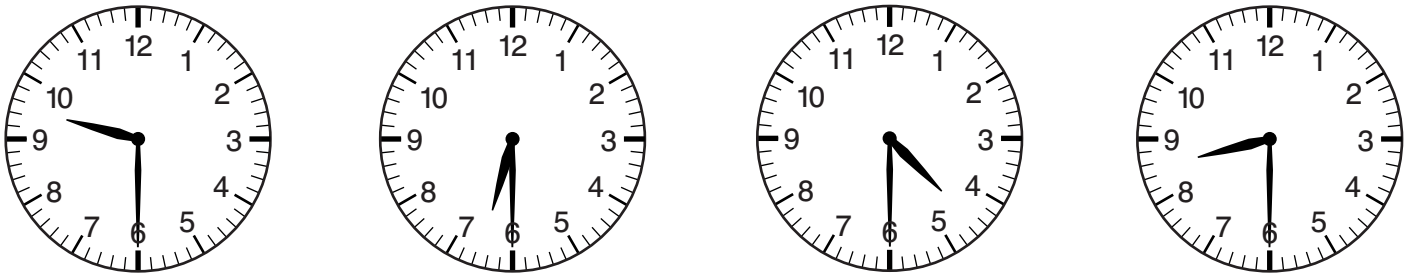

▶ Wie spät ist es?

_____ _____ _____ _____

In einer Stunde geht der Stundenzeiger von einer Zahl zur nächsten.
Der Minutenzeiger ist viel schneller. Er geht in einer Stunde ganz herum.

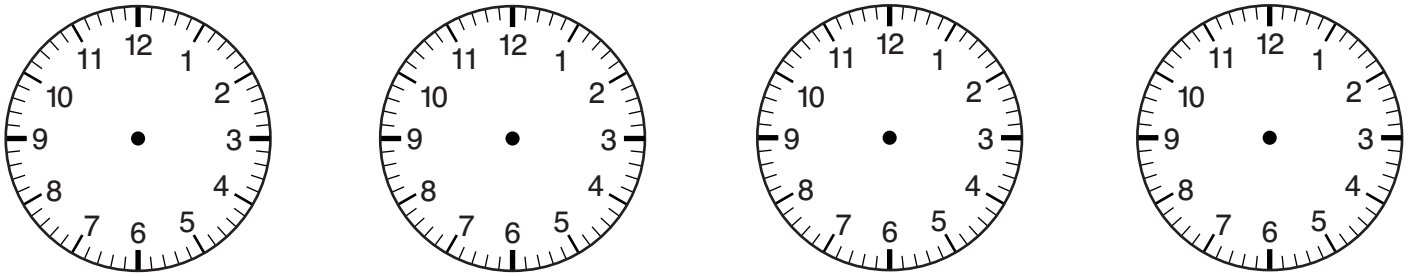

▶ Trage die fehlenden Zeiger ein!

7 Uhr | 10 Uhr | 6 Uhr | 11 Uhr

© Persen Verlag

Viertel Stunden – Viertel vor und Viertel nach (2)

A Trage die fehlenden Zeiger ein.

① 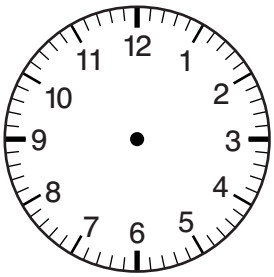 Viertel vor 2	② 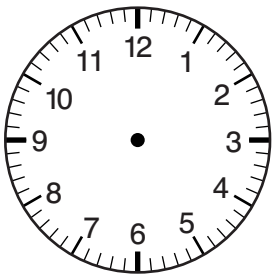 Viertel nach 8
③ 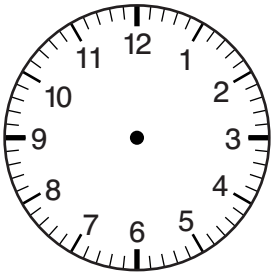 Viertel nach 3	④ 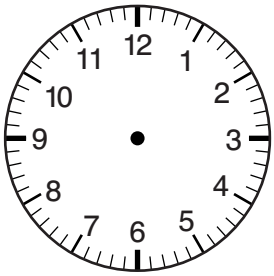 Viertel vor 9

B Trage die fehlenden Zeiger ein.

① 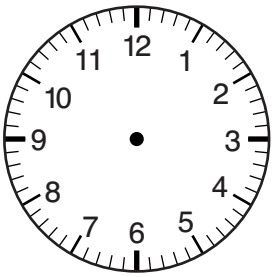 Viertel nach 11	② 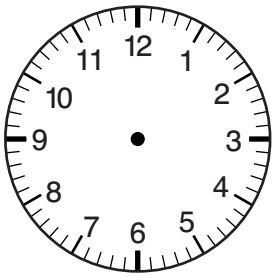 Viertel vor 8
③ 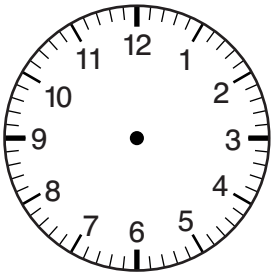 Viertel vor 12	④ 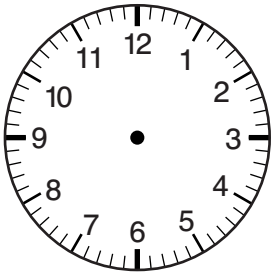 Viertel nach 7

© Persen Verlag

Addition von Minuten (3)

Zeichne die Zeiger in die Zifferblätter. Schreibe die digitale Uhrzeit dazu.

1

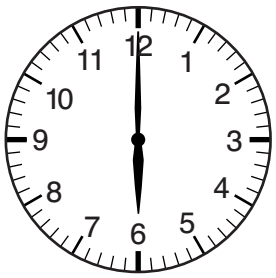

06 : 00 Uhr

15 min

2

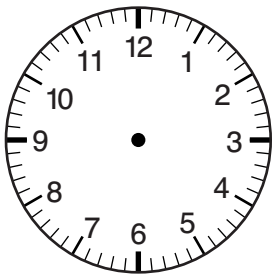

Uhr

15 min

3

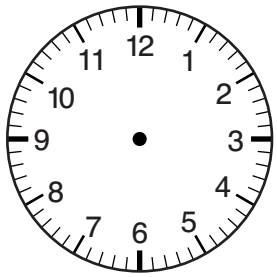

Uhr

15 min

4

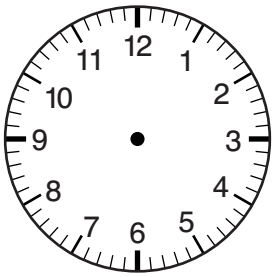

Uhr

15 min

5

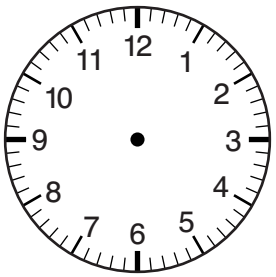

Uhr

15 min

6

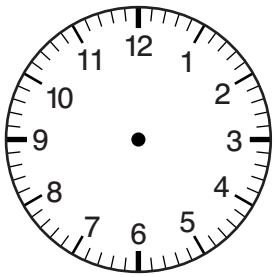

Uhr

15 min

7

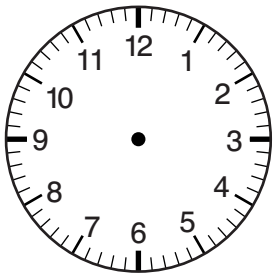

Uhr

15 min

8

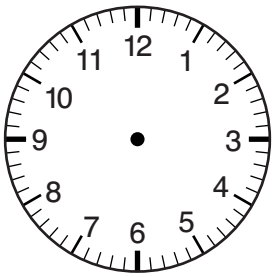

Uhr

© Persen Verlag